Вулканизм

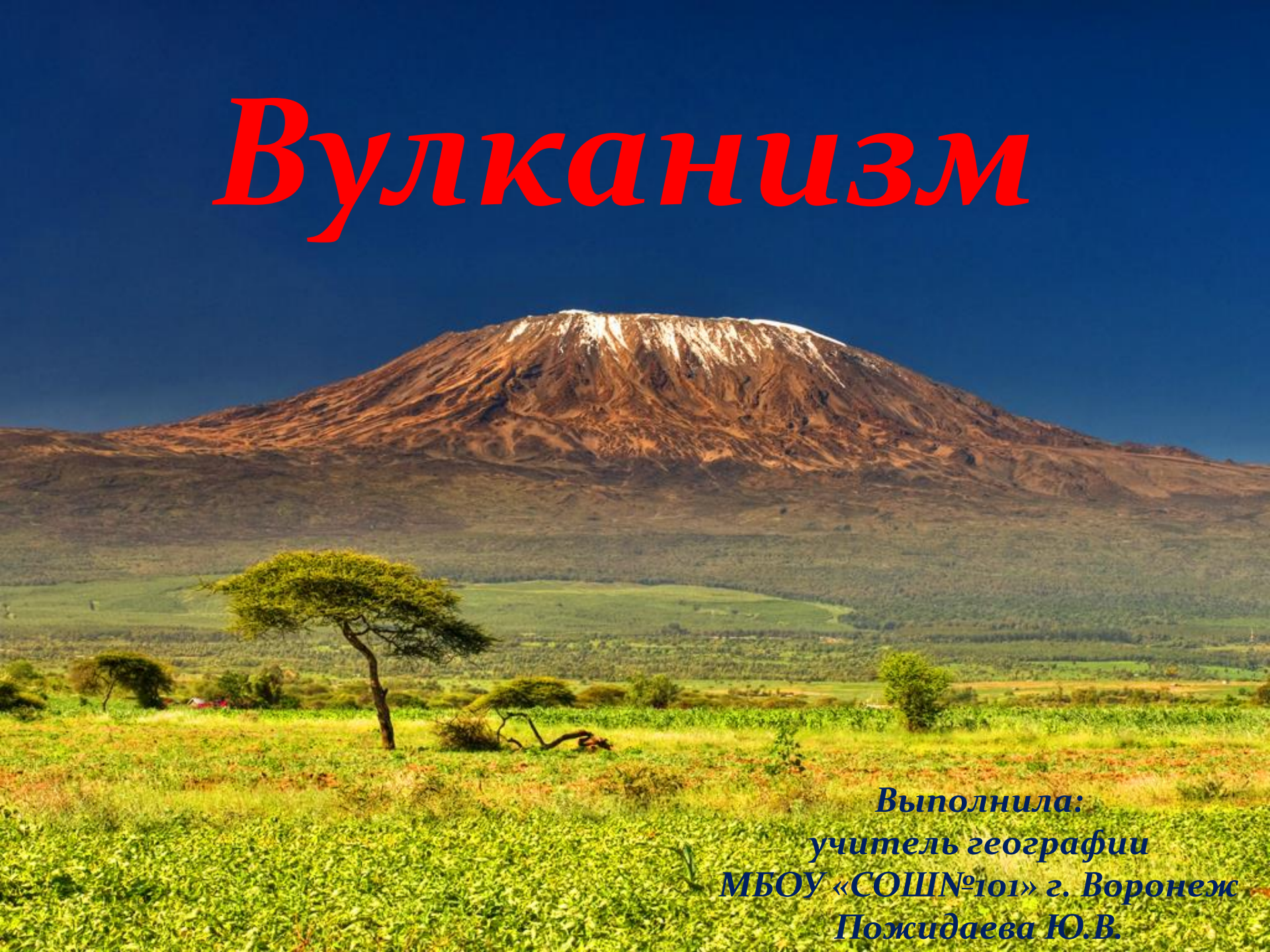

Выполнила:
учитель географии
МБОУ «СОШ№101» г. Воронеж
Пожидаева Ю.В.

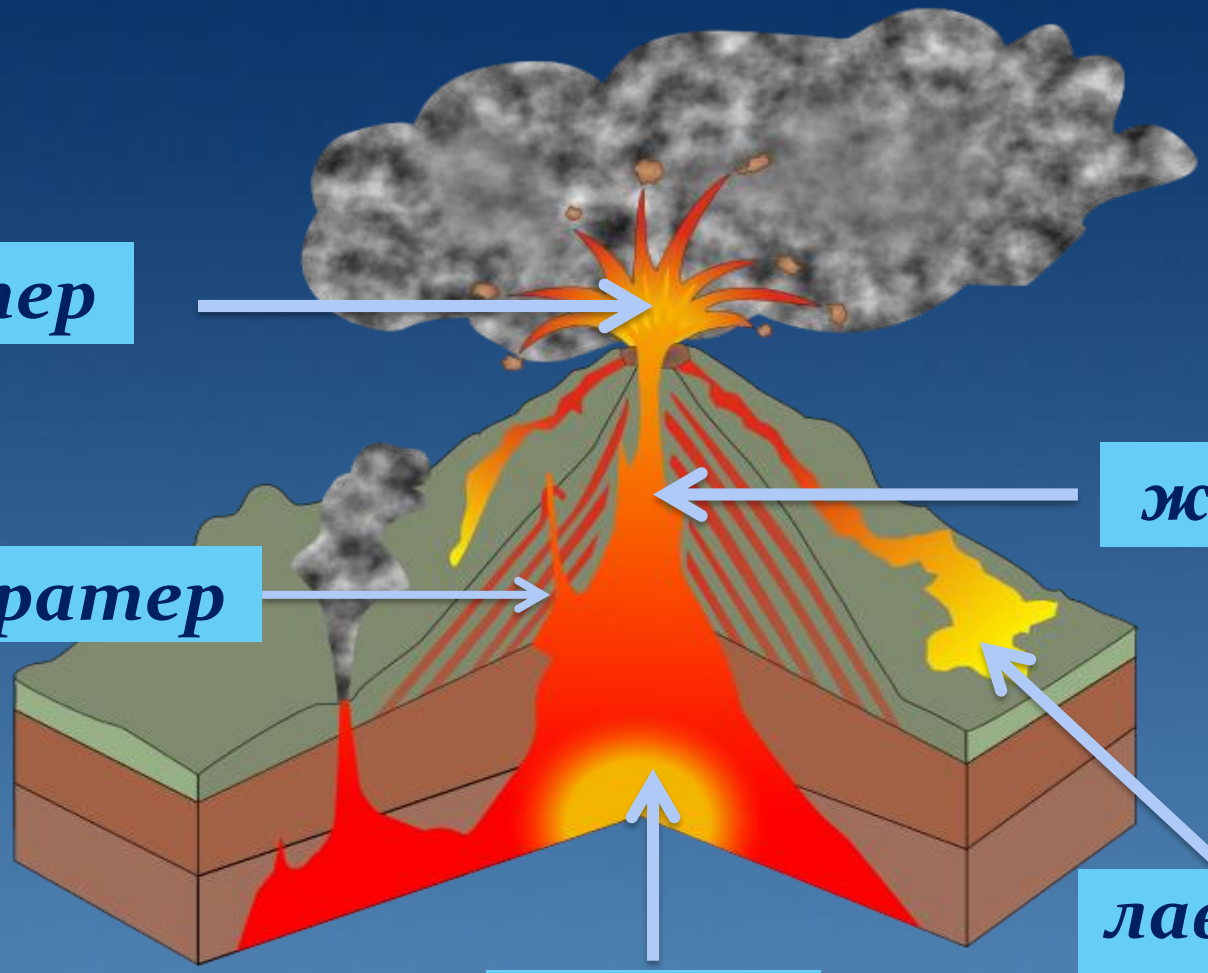

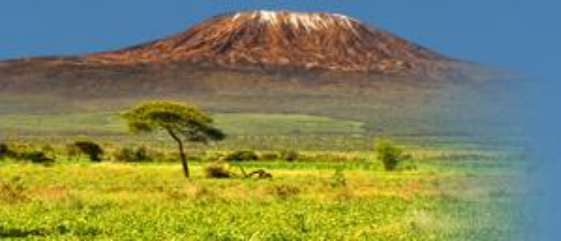

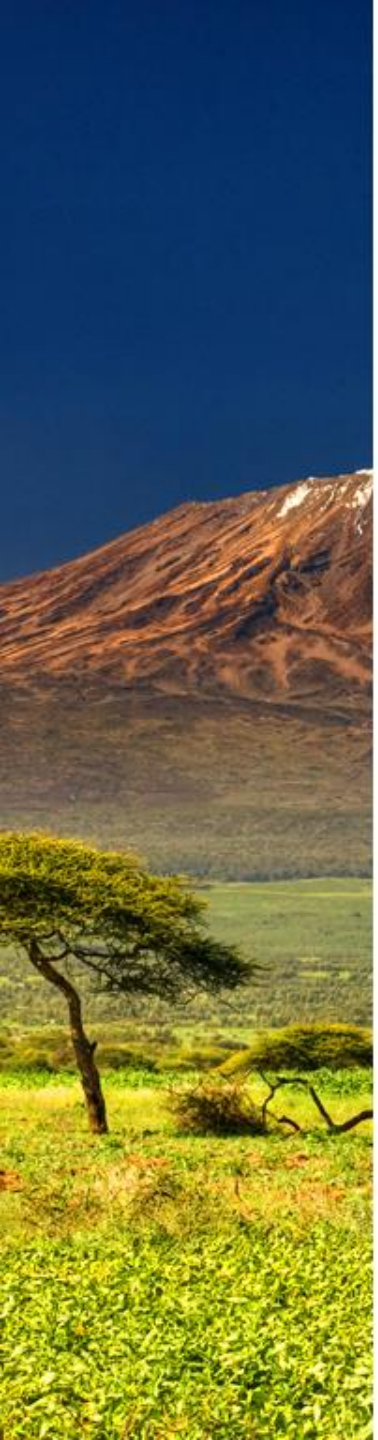

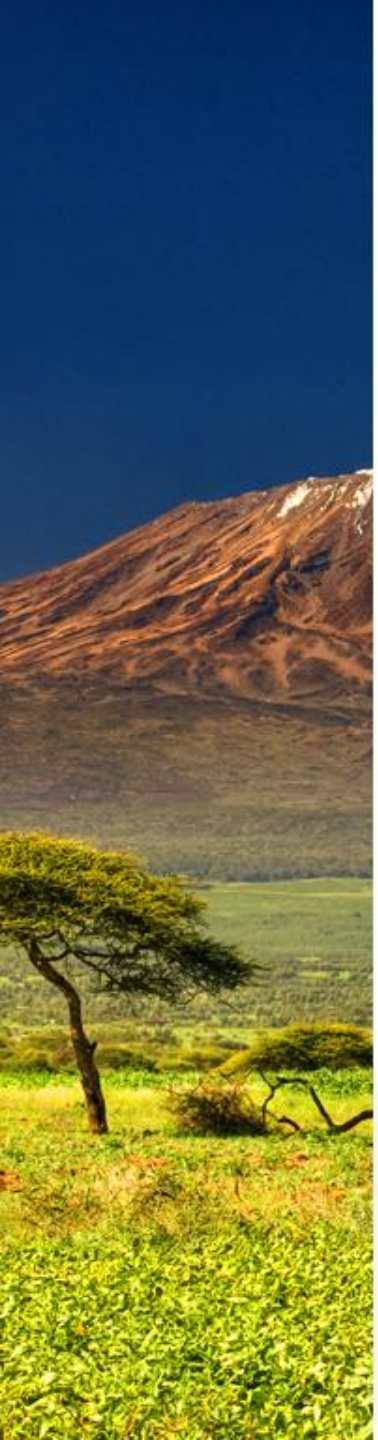

Вулкан-конусообразная гора, образованная застывшей лавой, с кратером наверх

Классификация вулканов по форме

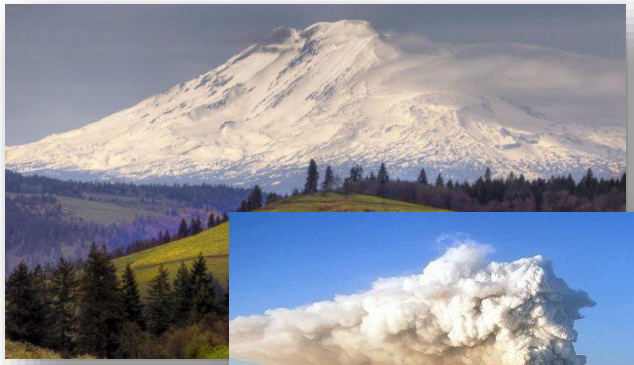

Купольные вулканы

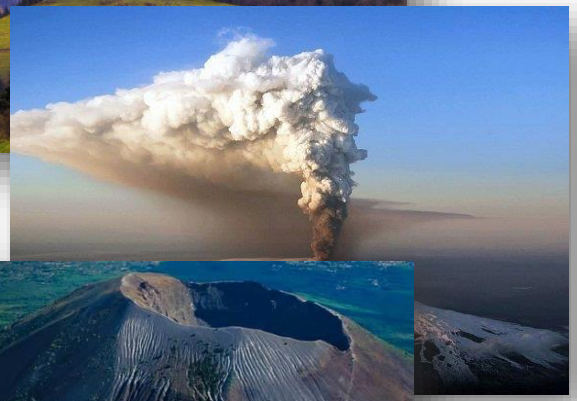

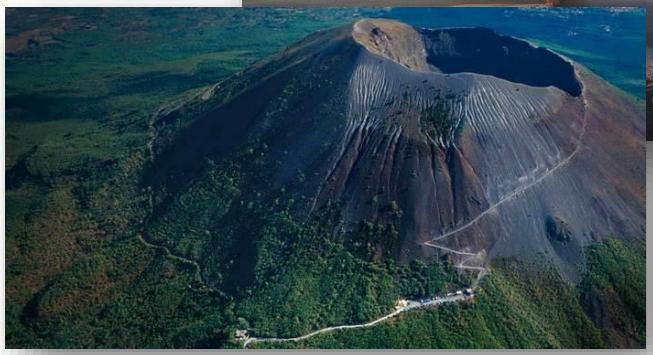

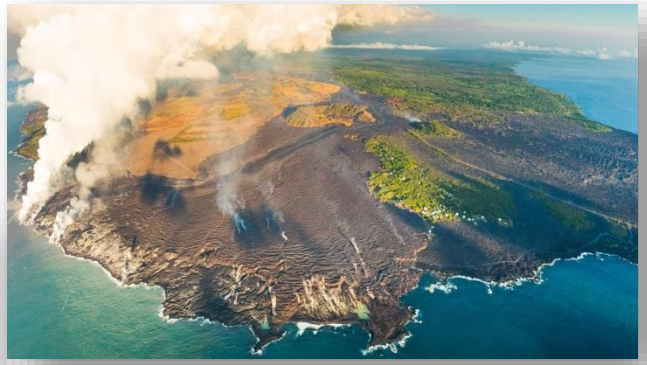

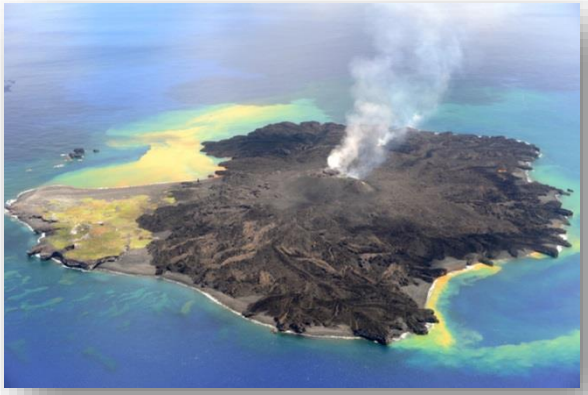

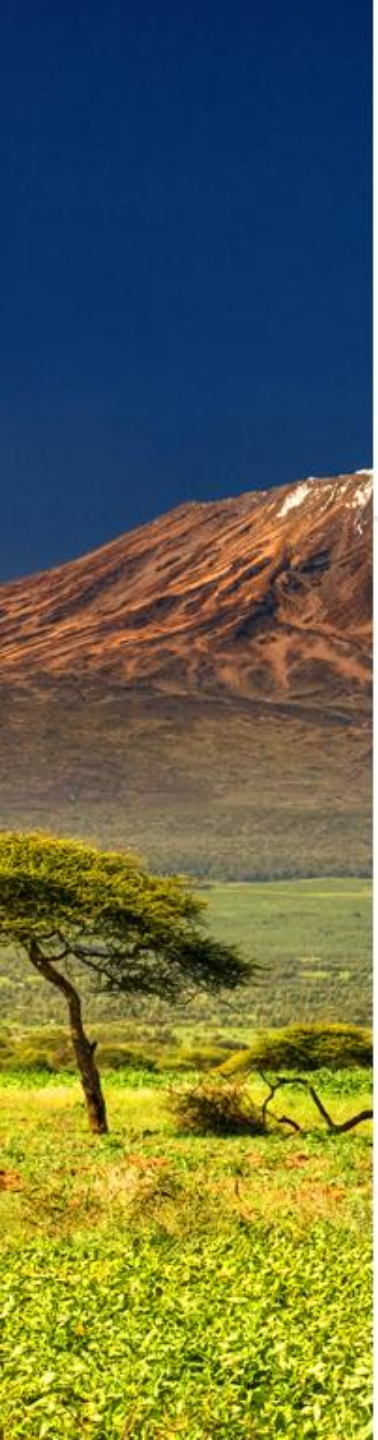

Щитовой вулканы

Вулканы делаться:

потухшие вулканы

спящие вулканы

действующие вулканы

Потухший вулкан Килиманджаро

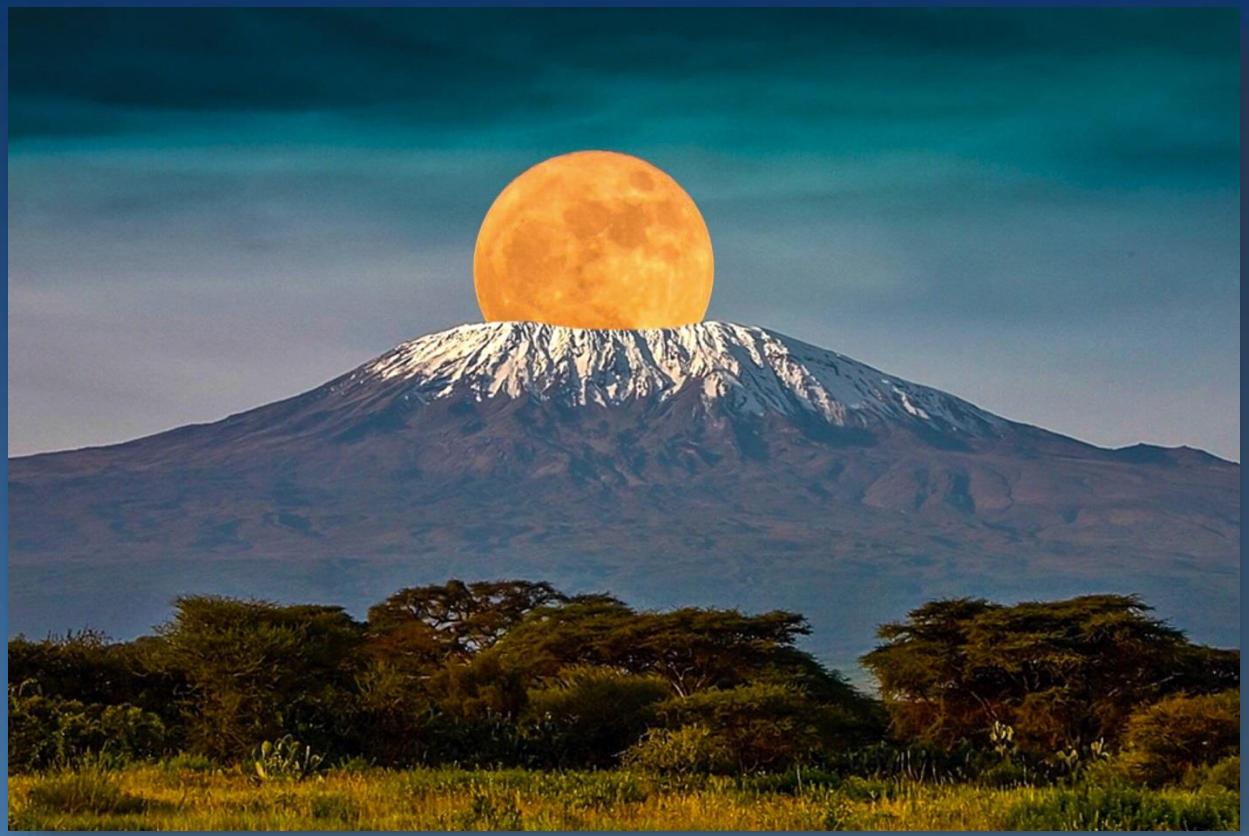

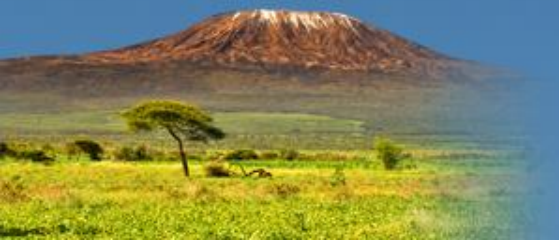

Спящий вулкан Везувий

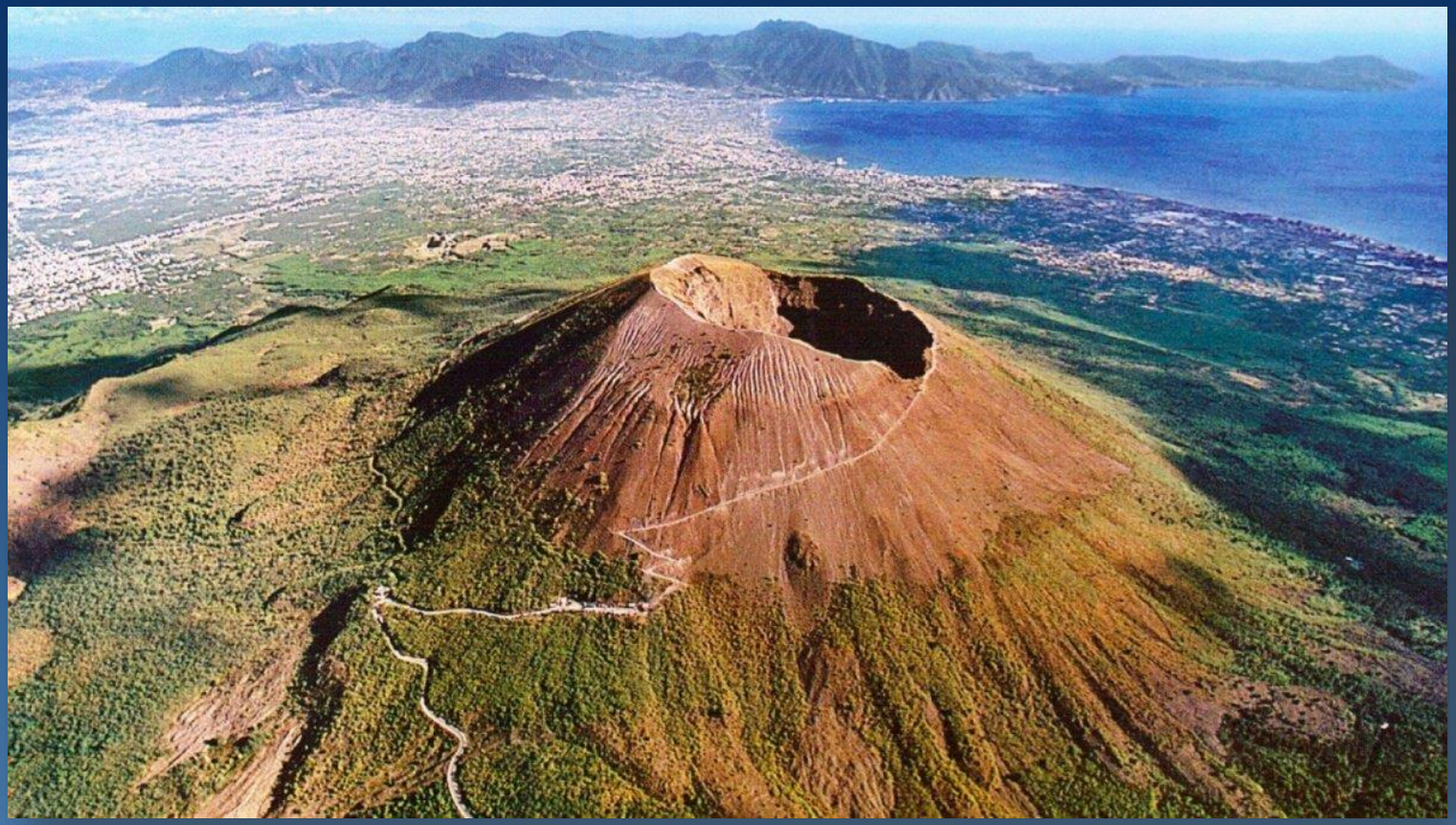

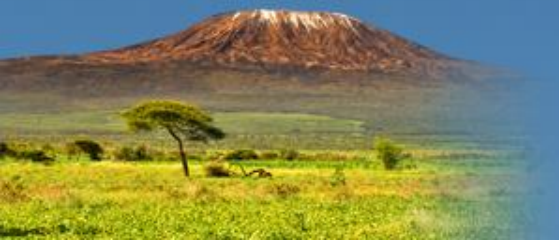

Действующий вулкан Ключевская Сопка

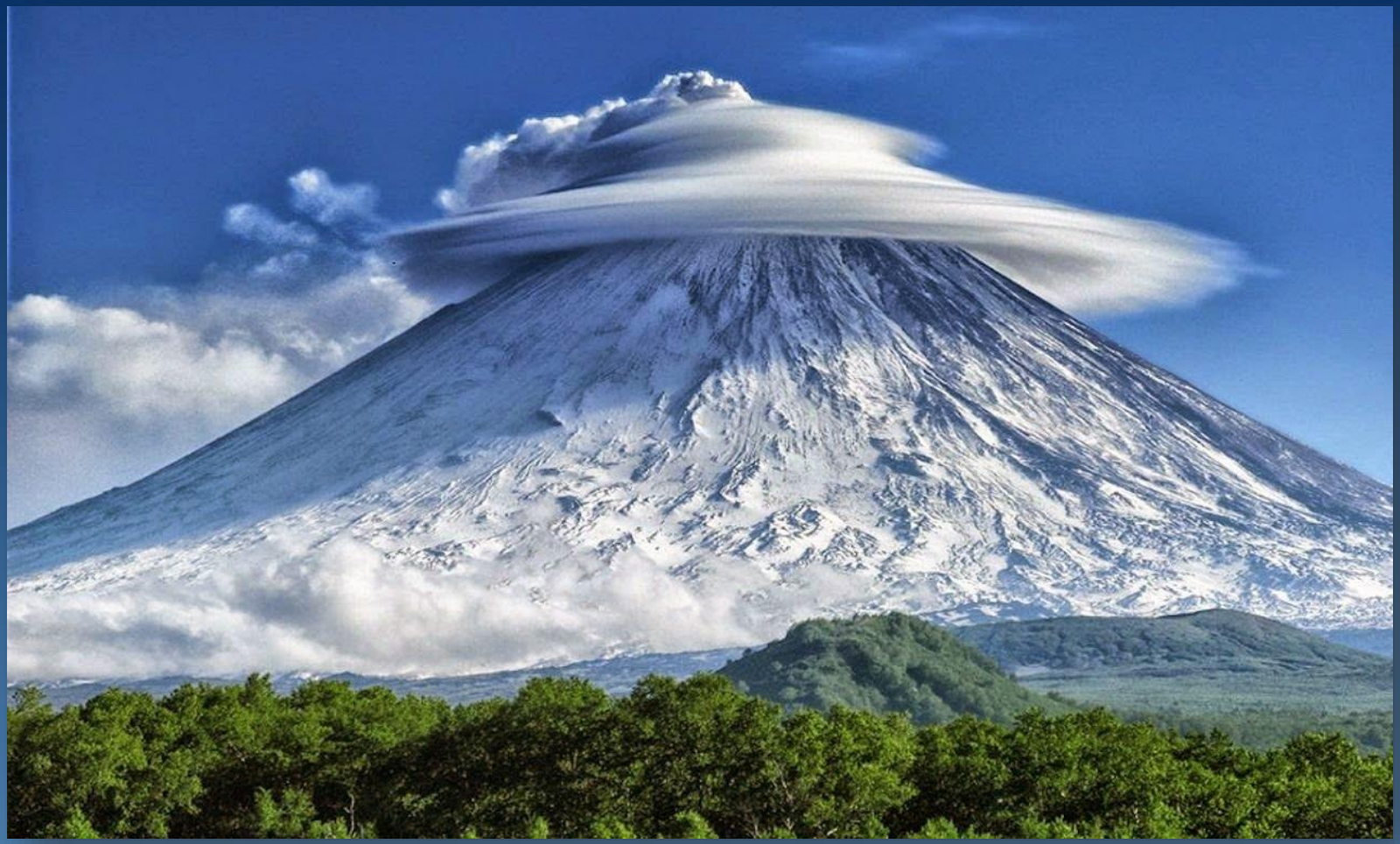

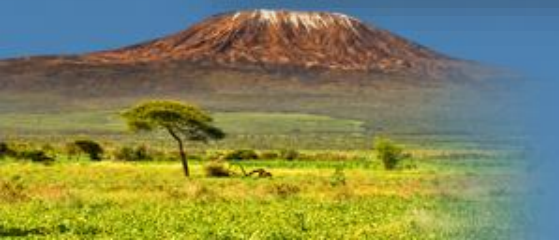

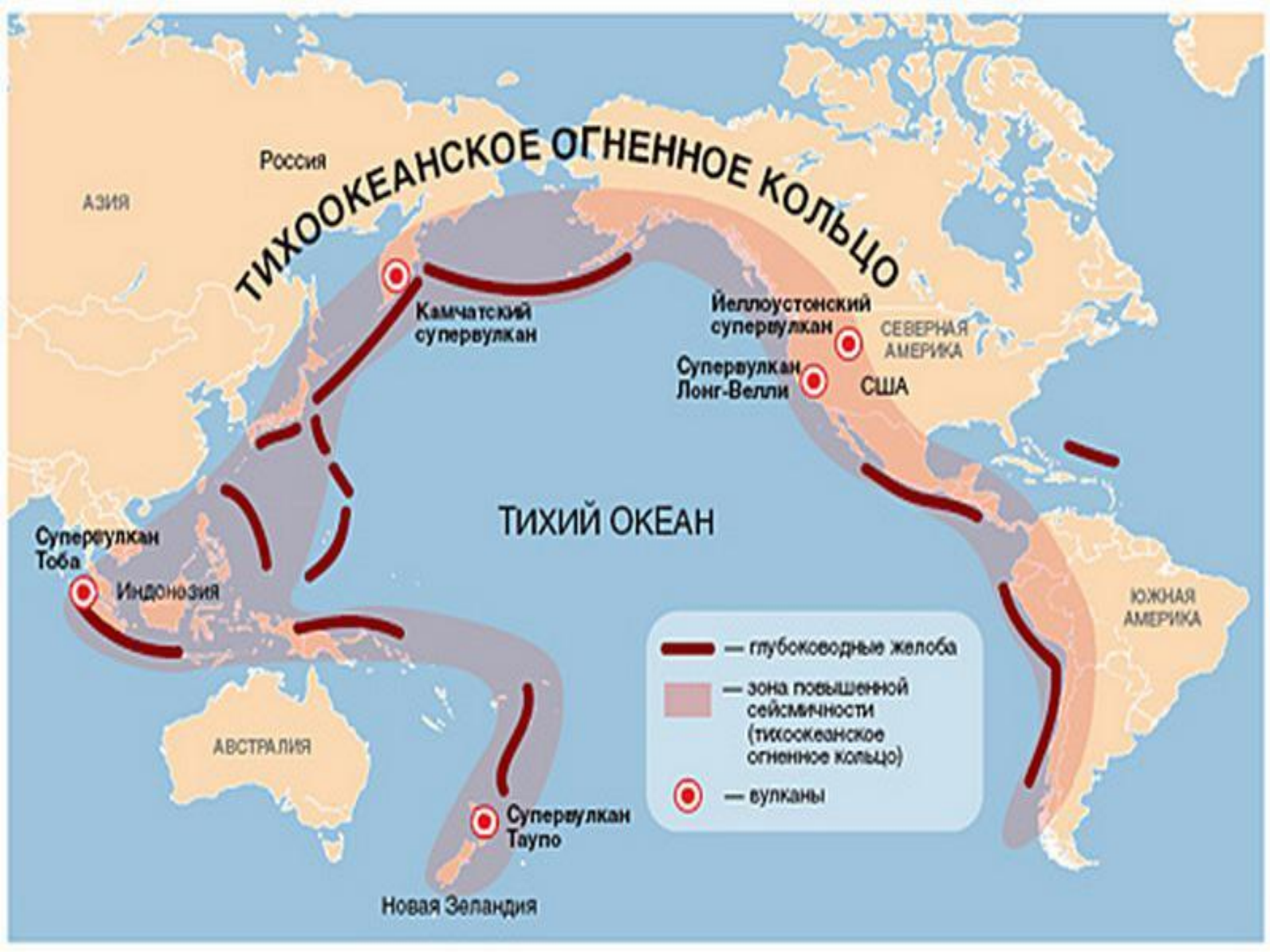
ТИХООКЕАНСКОЕ ОГНЕННОЕ КОЛЬЦО
Россия
АЗИЯ
Камчатский супервулкан

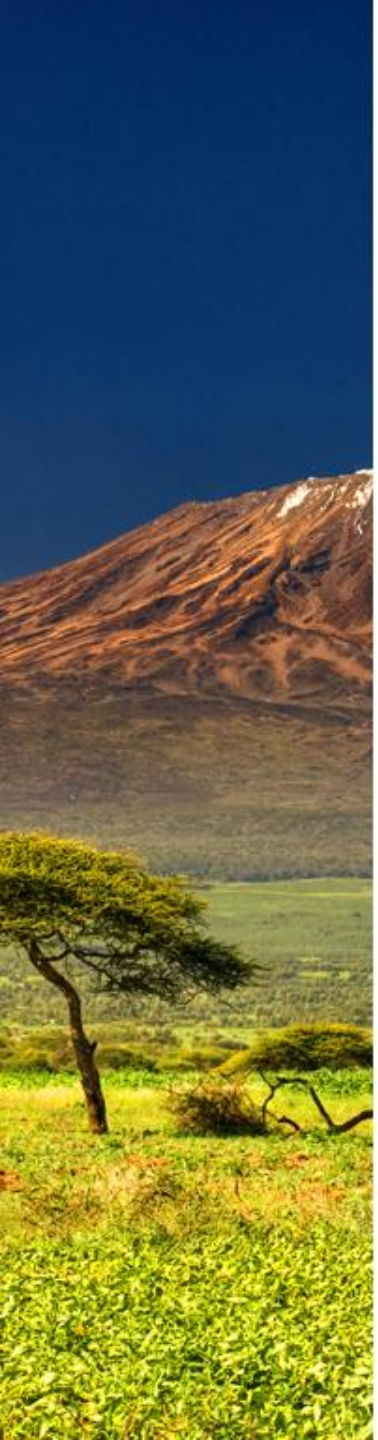

Йеллоустонский супервулкан
СЕВЕРНАЯ АМЕРИКА
Супервулкан Лонг-Велли
США
ТИХИЙ ОКЕАН
Супервулкан Тоба
Индонезия
ЮЖНАЯ АМЕРИКА
АВСТРАЛИЯ
Супервулкан Таупо
Новая Зеландия
— глубоководные желоба
— зона повышенной сейсмичности (тихоокеанское огненное кольцо)
— вулканы

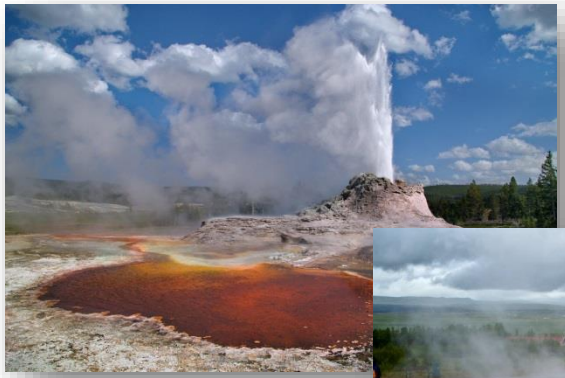

***Гейзер*-горячий источник, периодически выбрасывающий струи воды и пара.**

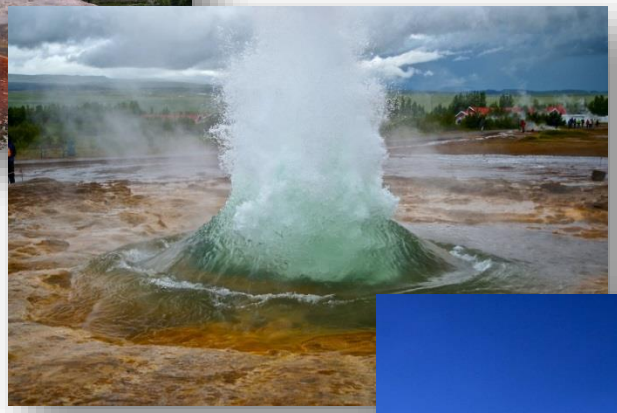

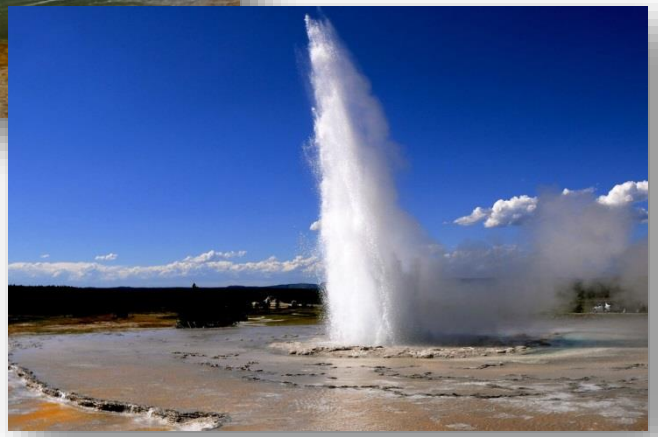

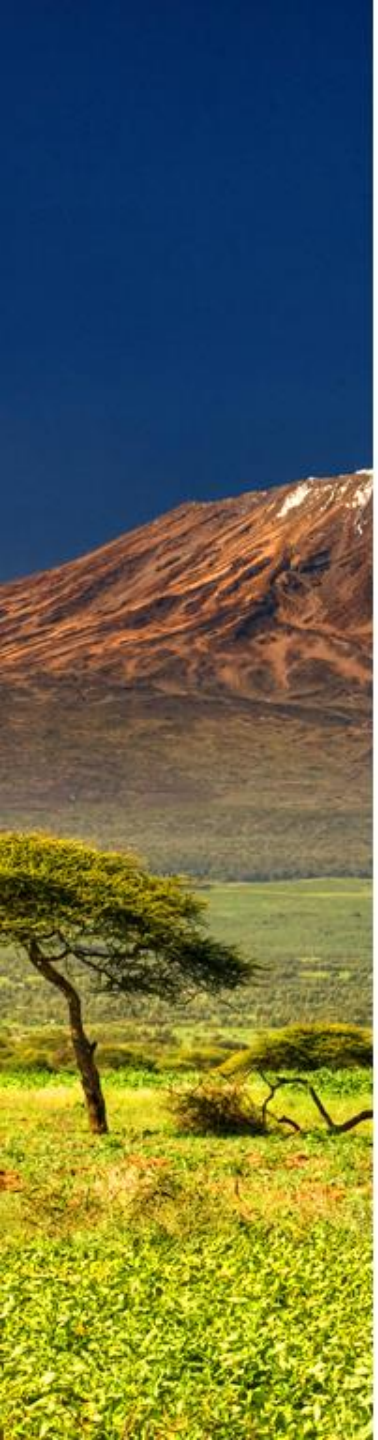

Одно из проявлений вулканической деятельности

Проверочный тест

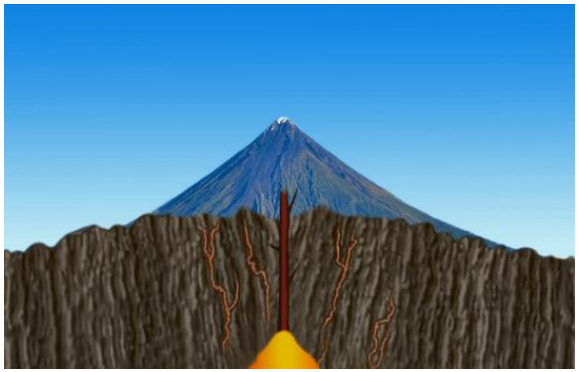

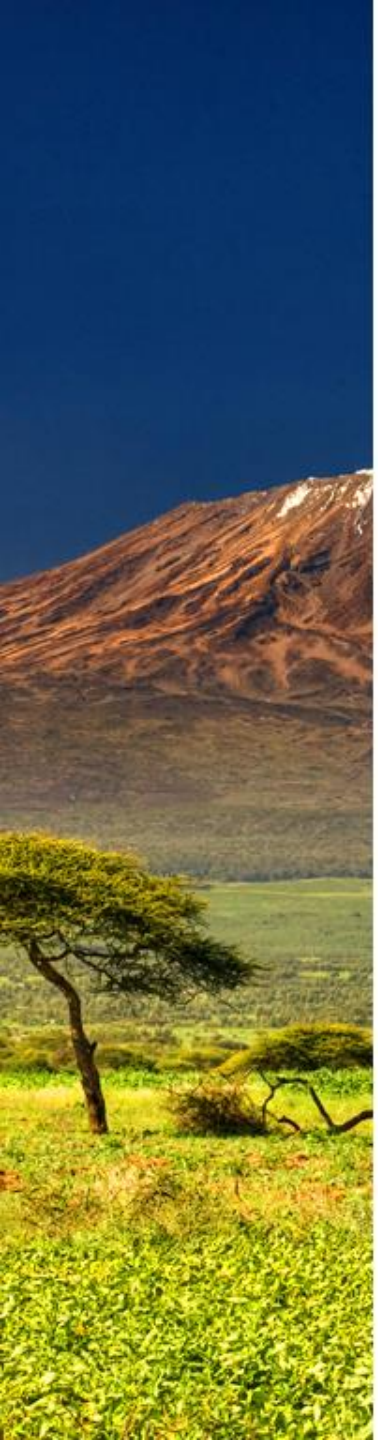

1

Как называется путь, по которому магма поднимается на поверхность?

1) Кратер

2) Очаг

3) Поток

4) Жерло

1

Как называется путь, по которому магма поднимается на поверхность?

4) Жерло

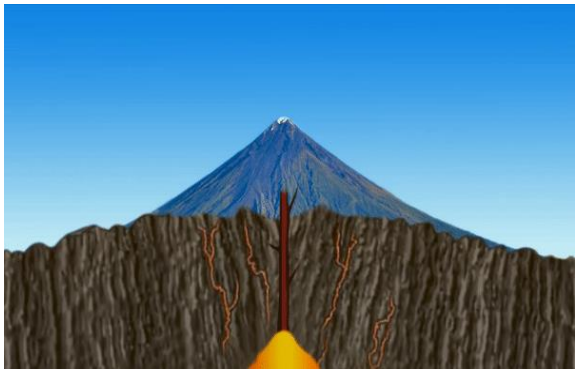

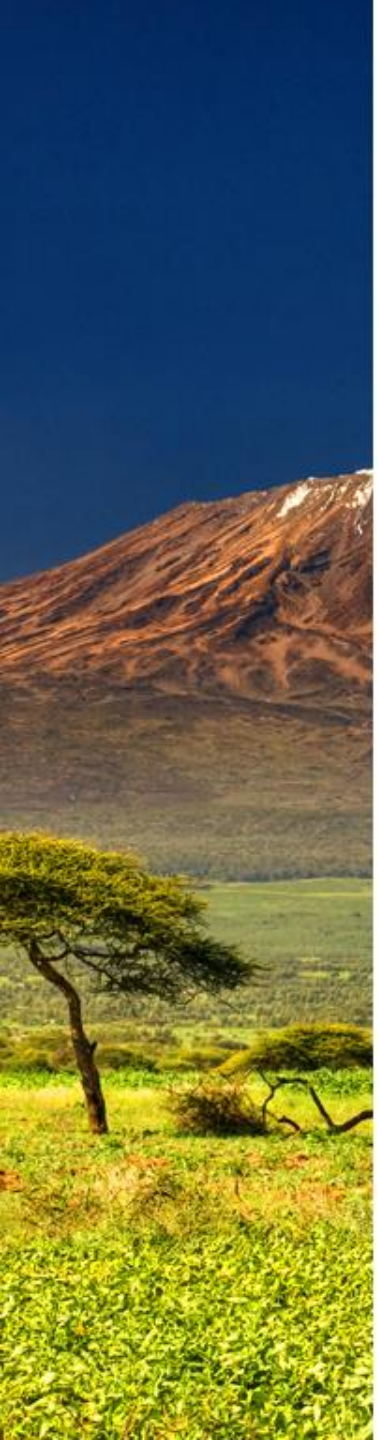

2

В результате чего образуются вулканы?

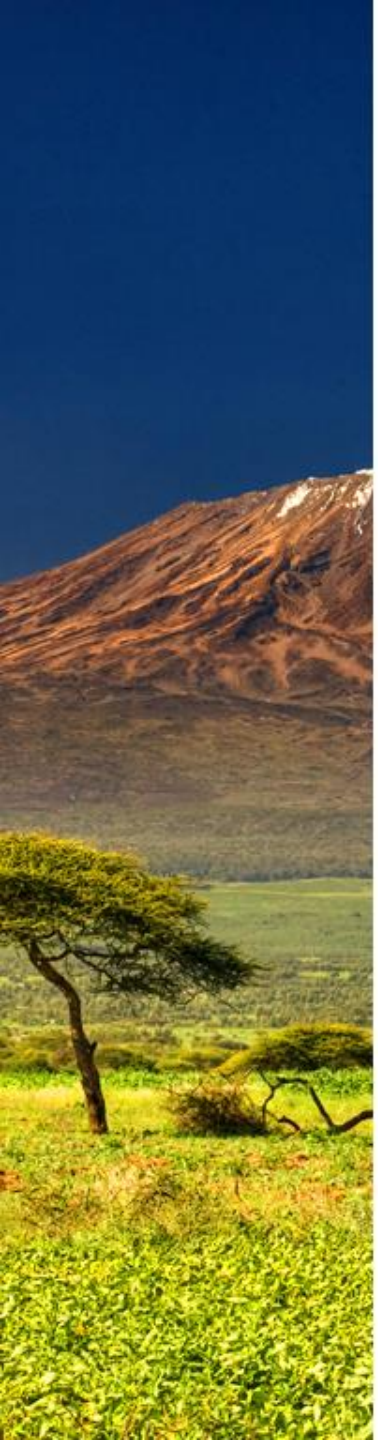

1) В результате движения планет и их влияния на Землю

2) В результате возникновения трещин на границах литосферных плит

3) В результате процессов, происходящих в ядре

4) Ни один из ответов не является верным

2

В результате чего образуются вулканы?

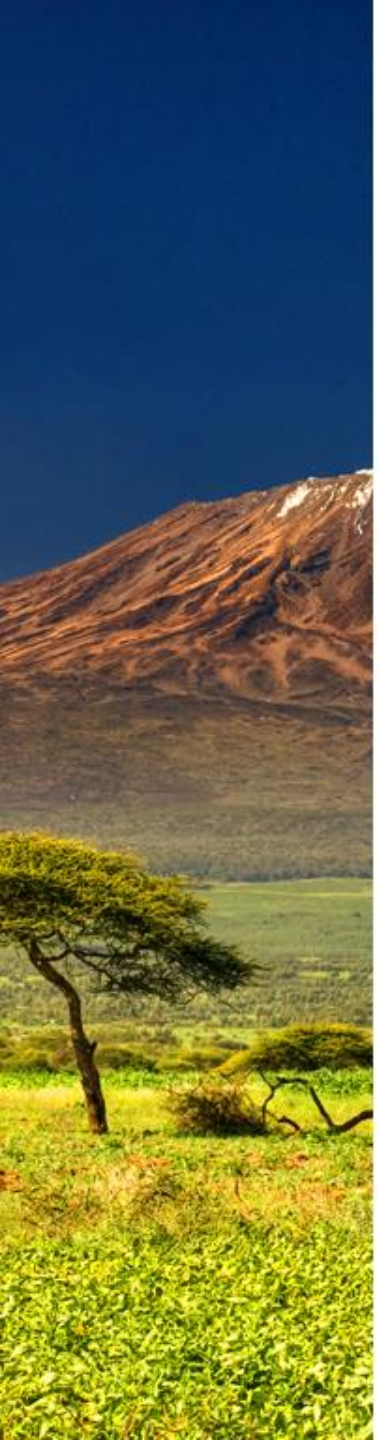

2) В результате возникновения трещин на границах литосферных плит

3

Какой из этих вулканов является потухшим?

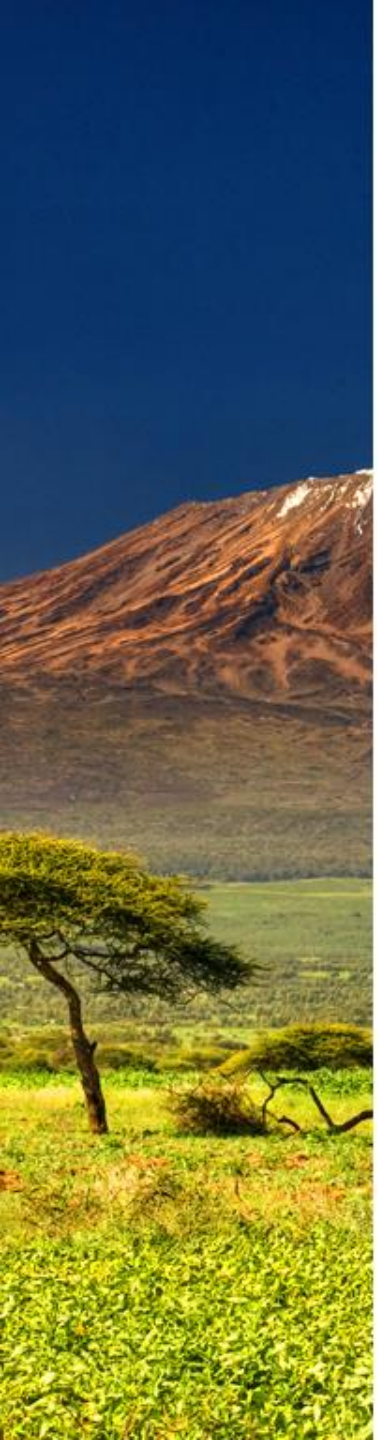

1) Килиманджаро

2) Этна

3) Фудзияма

4) Ключевская сопка

3

Какой из этих вулканов является потухшим?

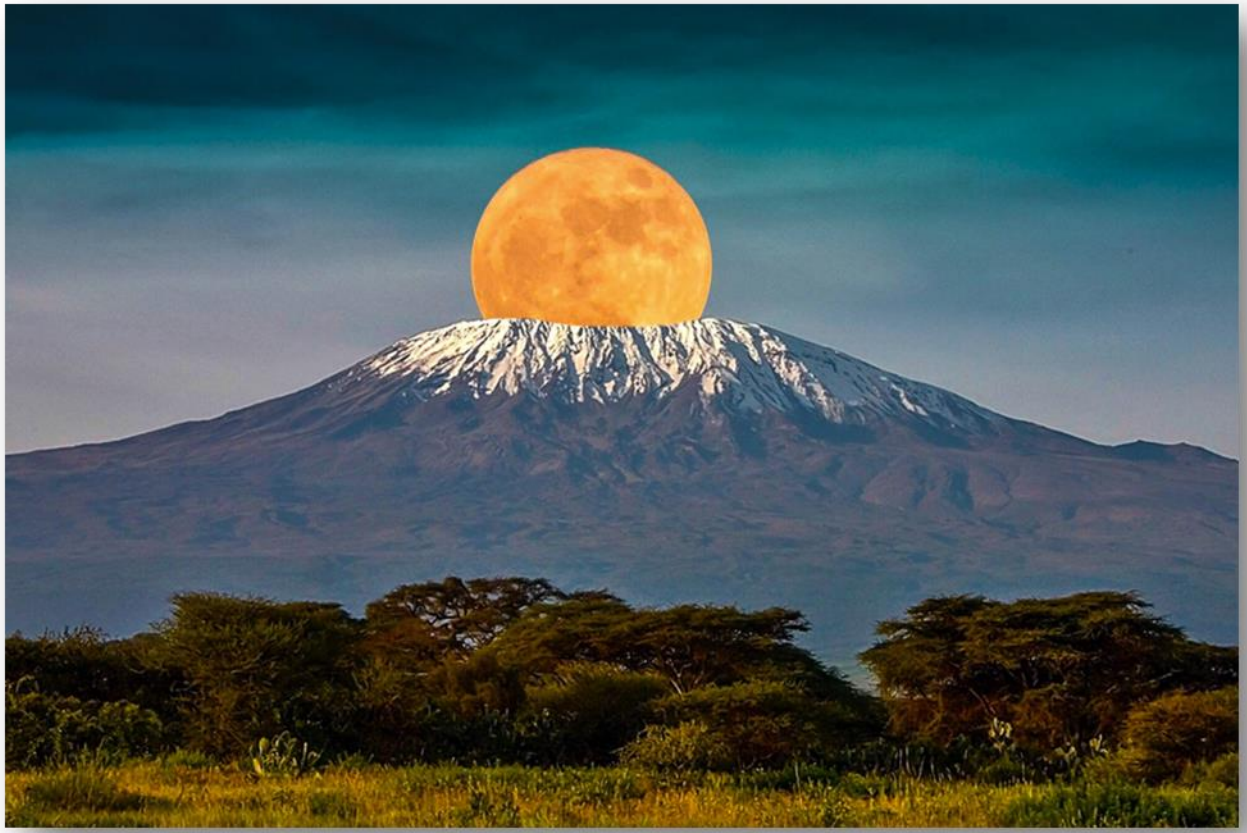

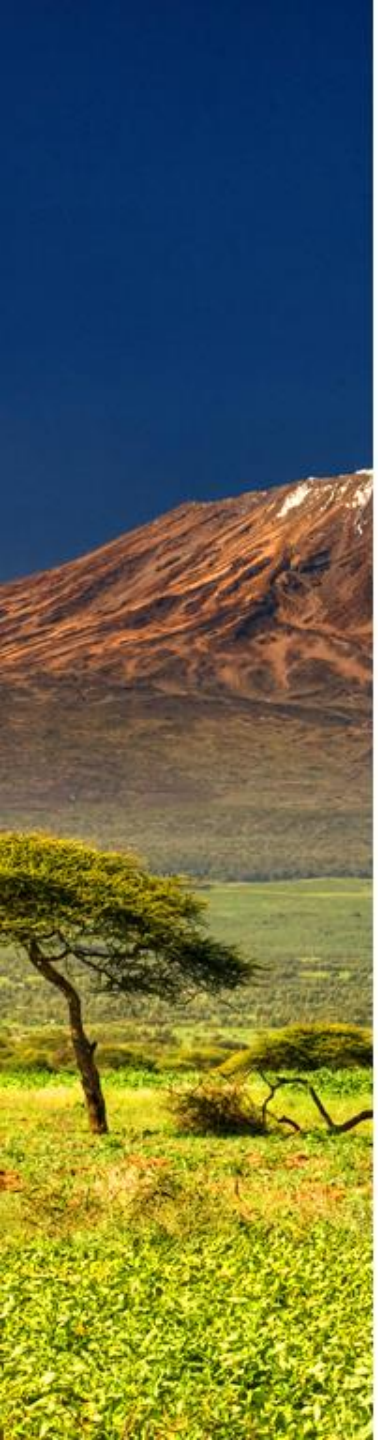

1) Килиманджаро

4

Какие вулканы называют потухшими?

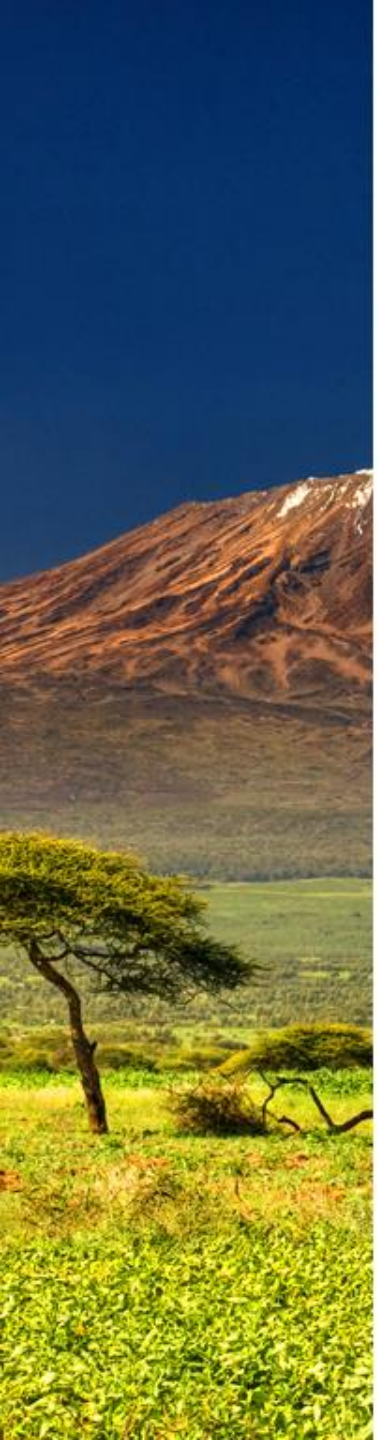

1) Вулканы, которые не извергались 50 лет

2) Вулканы, которые не извергались 100 лет

3) Вулканы, которые не извергались более 200 лет

4) Вулканы, извержения которых никогда не регистрировались

4

Какие вулканы называют потухшими?

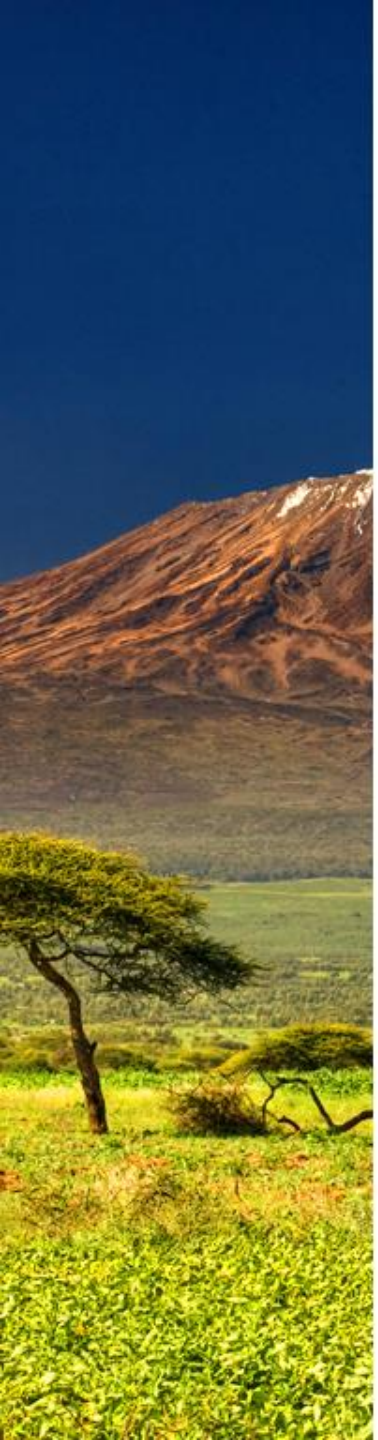

4) Вулканы, извержения которых никогда не регистрировались

5

Соотнесите части вулкана, отмеченные на рисунке, с их названиями

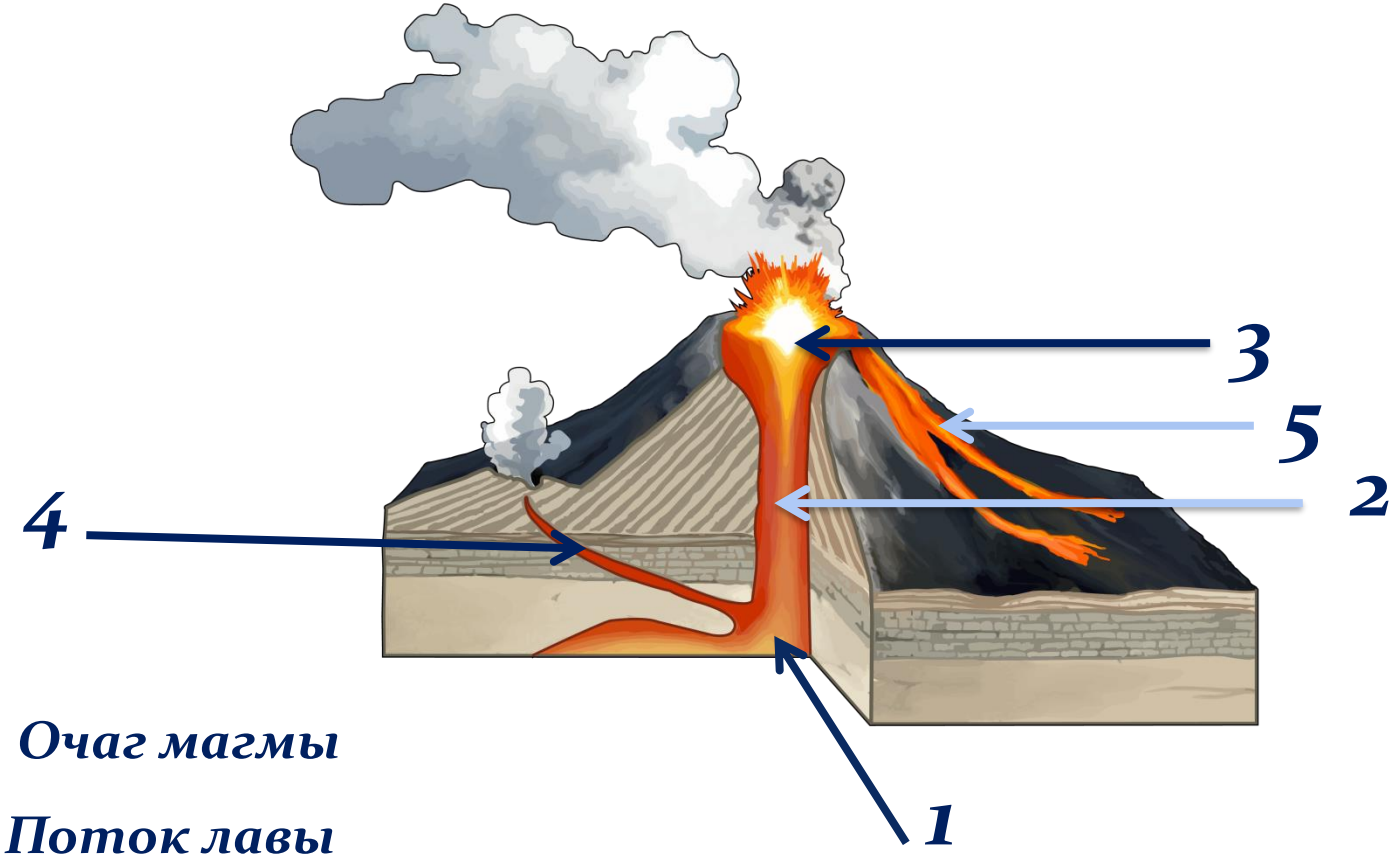

А. Очаг магмы

Б. Поток лавы

В. Боковой кратер

Г. Жерло

Д. Кратер

1-А; 2-Г; 3-Д; 4-В; 5-Б

6

Что выбрасывают в воздух гейзеры?

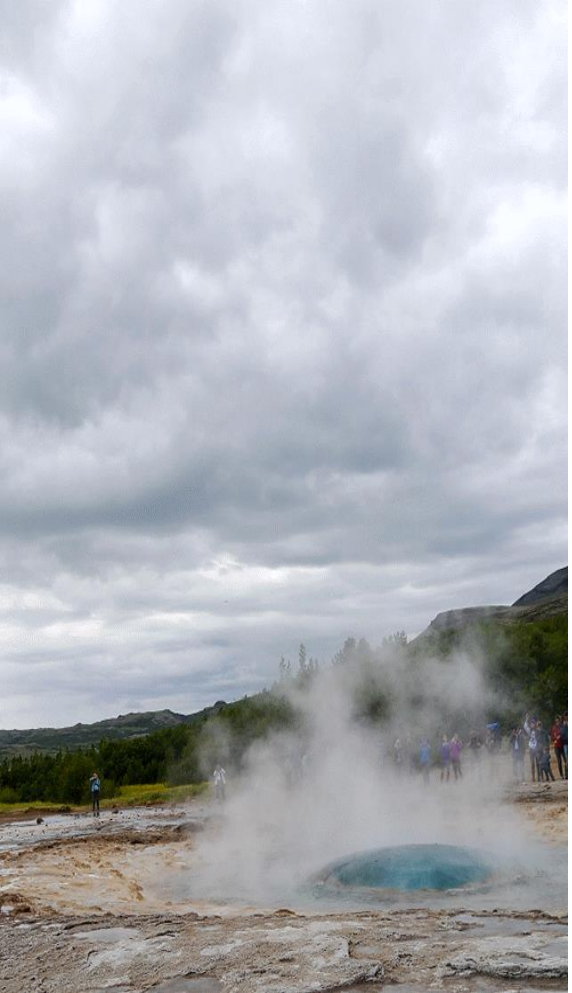

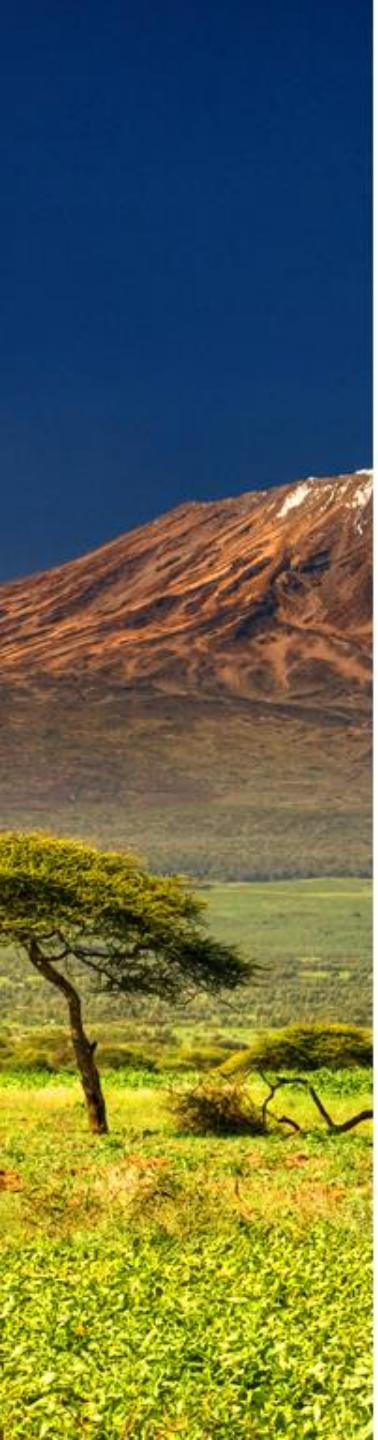

1) Потоки пара

2) Струи горячей воды

3) Оба ответа являются верными

4) Ни один из ответов не является правильным

6

Что выбрасывают в воздух гейзеры?

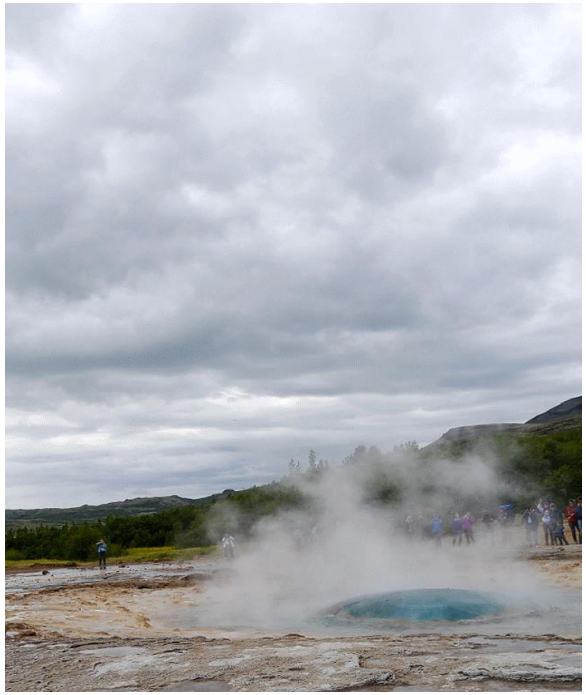

3) Оба ответа являются верными

Домашнее задание:

1. § 11, стр. 71-73

2. Задание «Открой атлас» №1 стр. учебника 73
Задание «Это я могу « №6 стр. учебника 73

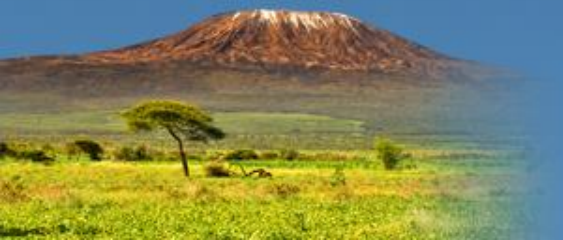

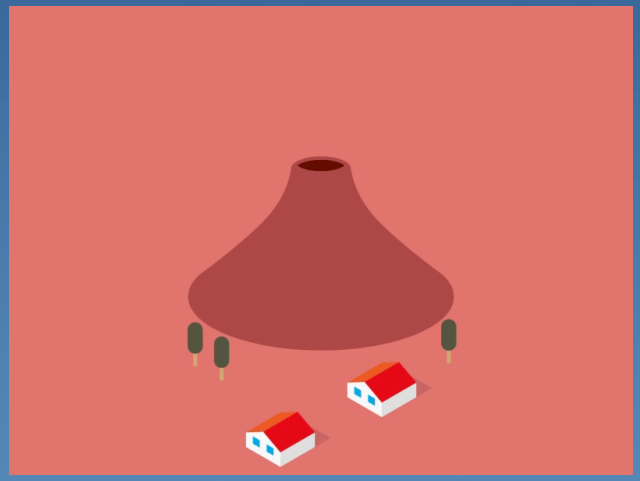